Complète la frise des nombres dans l'ordre croissant.

L.P.F LESPETITESFOURMIS.FR

1		3		5		7		9	

Complète la frise des nombres dans l'ordre croissant.

L.P.F LESPETITESFOURMIS.FR

	2		4		6		8		10

Complète la frise des nombres à rebours.

L.P.F LESPETITESFOURMIS.FR

	9		7		5		3		1

Complète la frise des nombres à rebours.

L.P.F LESPETITESFOURMIS.FR

10		8		6		4		2	

Complète la frise des nombres dans l'ordre croissant.

L.P.F LESPETITESFOURMIS.FR

1	2	3			6	7			10

Complète la frise des nombres dans l'ordre croissant.

L.P.F LESPETITESFOURMIS.FR

1				5	6				10

Complète la frise des nombres à rebours.

L.P.F LESPETITESFOURMIS.FR

10			7	6			3	2	1

Complète la frise des nombres à rebours.

L.P.F LESPETITESFOURMIS.FR

10				6	5				1

Complète la frise des nombres dans l'ordre croissant.

L.P.F LESPETITESFOURMIS.FR

1	2	3	4			7			

Complète la frise des nombres dans l'ordre croissant.

L.P.F LESPETITESFOURMIS.FR

1					6	7			

Complète la frise des nombres à rebours.

L.P.F LESPETITESFOURMIS.FR

			7			4	3	2	1

Complète la frise des nombres à rebours.

L.P.F LESPETITESFOURMIS.FR

			7	6					1

Complète la frise des nombres dans l'ordre croissant.

L.P.F LESPETITESFOURMIS.FR

					6				10

Complète la frise des nombres dans l'ordre croissant.

L.P.F LESPETITESFOURMIS.FR

			4					9	

Complète la frise des nombres à rebours.

L.P.F LESPETITESFOURMIS.FR

10				6					

Complète la frise des nombres à rebours.

L.P.F LESPETITESFOURMIS.FR

	9					4			

Complète la frise des nombres dans l'ordre croissant.

L.P.F LESPETITESFOURMIS.FR

1									10

Complète la frise des nombres dans l'ordre croissant.

L.P.F LESPETITESFOURMIS.FR

			4					9	

Complète la frise des nombres à rebours.

L.P.F LESPETITESFOURMIS.FR

10									

Complète la frise des nombres à rebours.

L.P.F LESPETITESFOURMIS.FR

	9								